ספרו וסמנו

ספרו כמה פריטים בכרטיס וסמנו את המספר המתאים

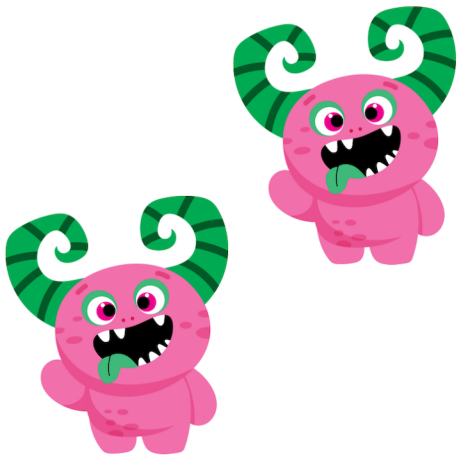

2 3 5 7

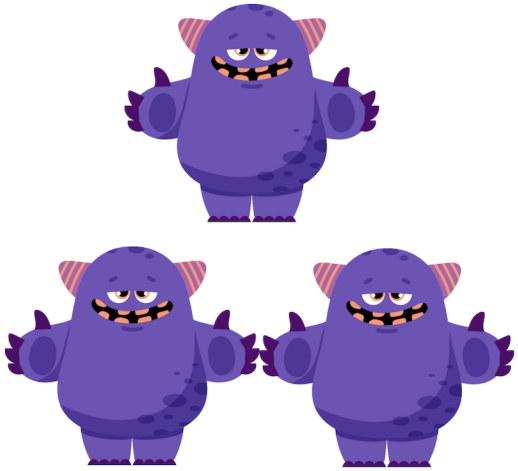

4 1 3 2

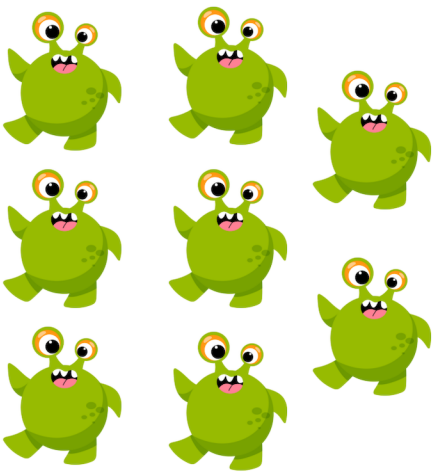

8 7 4 3

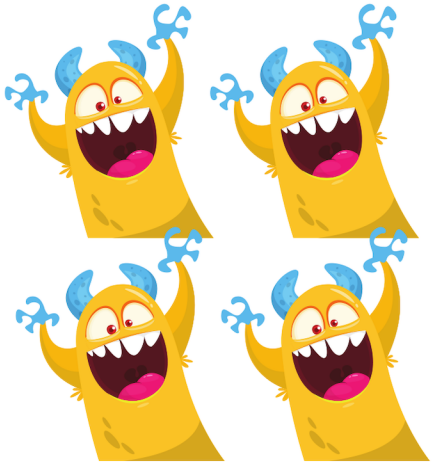

2 1 5 4

ללמוד בדרכך
נטלי יחיעם

ספרו וסמנו

ספרו כמה פריטים בכרטיס וסמנו את המספר המתאים

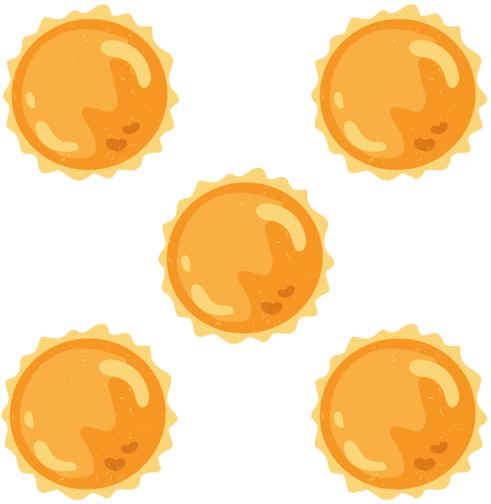

5 4 6 9

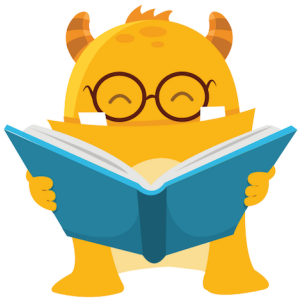

1 2 3 4

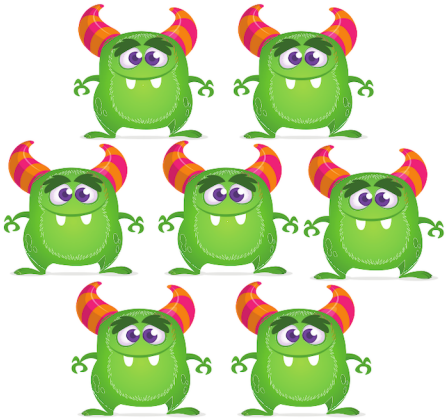

7 5 6 4

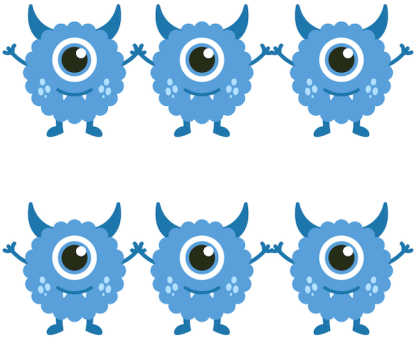

3 2 5 6

ללמוד בדרכך
נטלי יחיעם

ספרו וסמנו

ספרו כמה פרישים בכרטיס וסמנו את המספר המתאים

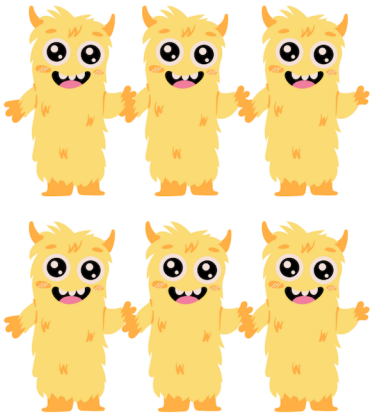

1 3 6 5

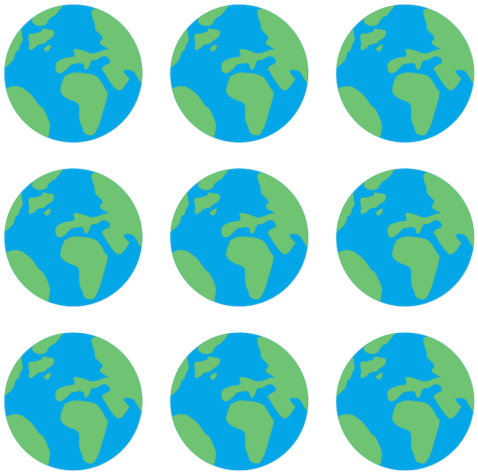

5 9 2 1

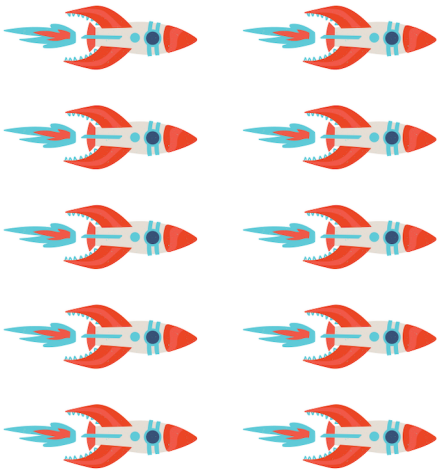

10 5 6 8

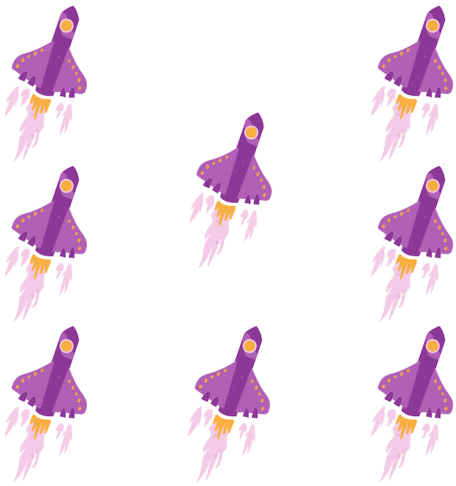

7 8 9 6

כותבים מספרים

ו	ו	ו	ו
ו	ו	ו	ו
ו	ו	ו	ו
ו	ו	ו	ו
ו	ו	ו	ו

ללמוד בדרכך
נטלי יחיעם

כותבים מספרים

2	2	2	2
2	2	2	2
2	2	2	2
2	2	2	2
2	2	2	2

ללמוד בדרכך
נטלי יחיעם

כותבים מספרים

3	3	3	3
3	3	3	3
3	3	3	3
3	3	3	3
3	3	3	3

ללמוד בדרכך
נטלי יחיעם

כותבים מספרים

4	4	4	4
4	4	4	4
4	4	4	4
4	4	4	4
4	4	4	4

ללמוד בדרכך
נטלי יחיעם

כותבים מספרים

5	5	5	5
5	5	5	5
5	5	5	5
5	5	5	5
5	5	5	5

ללמוד בדרכך
נטלי יחיעם

כותבים מספרים

6	6	6	6
6	6	6	6
6	6	6	6
6	6	6	6
6	6	6	6

ללמוד בדרכך
נטלי יחיעם

כותבים מספרים

7	7	7	7
7	7	7	7
7	7	7	7
7	7	7	7
7	7	7	7

ללמוד בדרכך
נטלי יחיעם

כותבים מספרים

8	8	8	8
8	8	8	8
8	8	8	8
8	8	8	8
8	8	8	8

ללמוד בדרכך
נטלי יחיעם

כותבים מספרים

9	9	9	9
9	9	9	9
9	9	9	9
9	9	9	9
9	9	9	9

ללמוד בדרכך
נטלי יחיעם

כותבים מספרים

0	0	0	0
0	0	0	0
0	0	0	0
0	0	0	0
0	0	0	0

ללמוד בדרכך
נטלי יחיעם

מניה

מנו וכתבו את מספר הפריטים במלבן

1

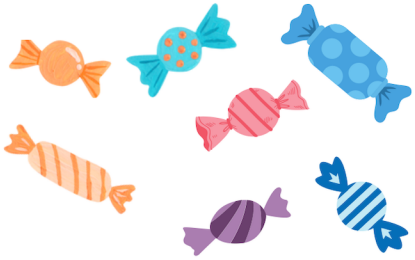

2

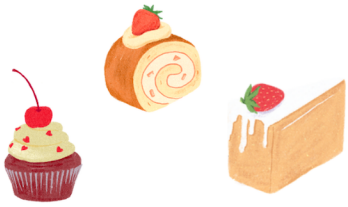

3

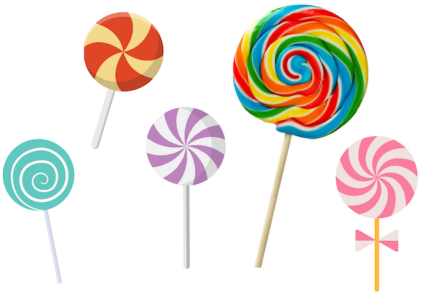

4

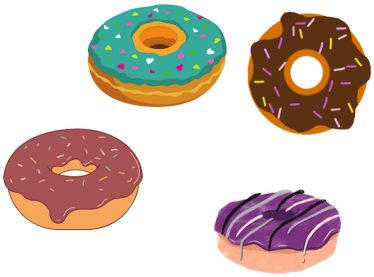

מותחים קווים

חברו בקו בין הספרה, למספר הנקודות המייצג בקוביה
ולמספר האצבעות המתאים:

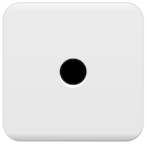

4

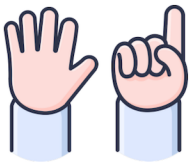

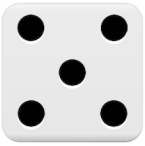

2

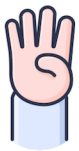

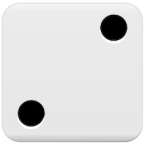

6

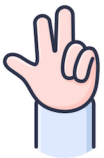

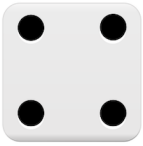

1

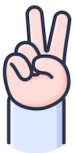

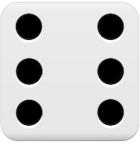

3

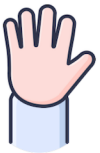

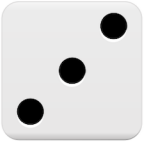

5

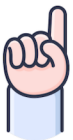

ללמוד בדרכך
נטלי יחיעם

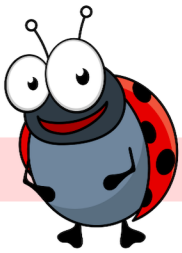

כיוון הכתיבה, תרגול כתיבת הספרות

בעקבות החיפושית

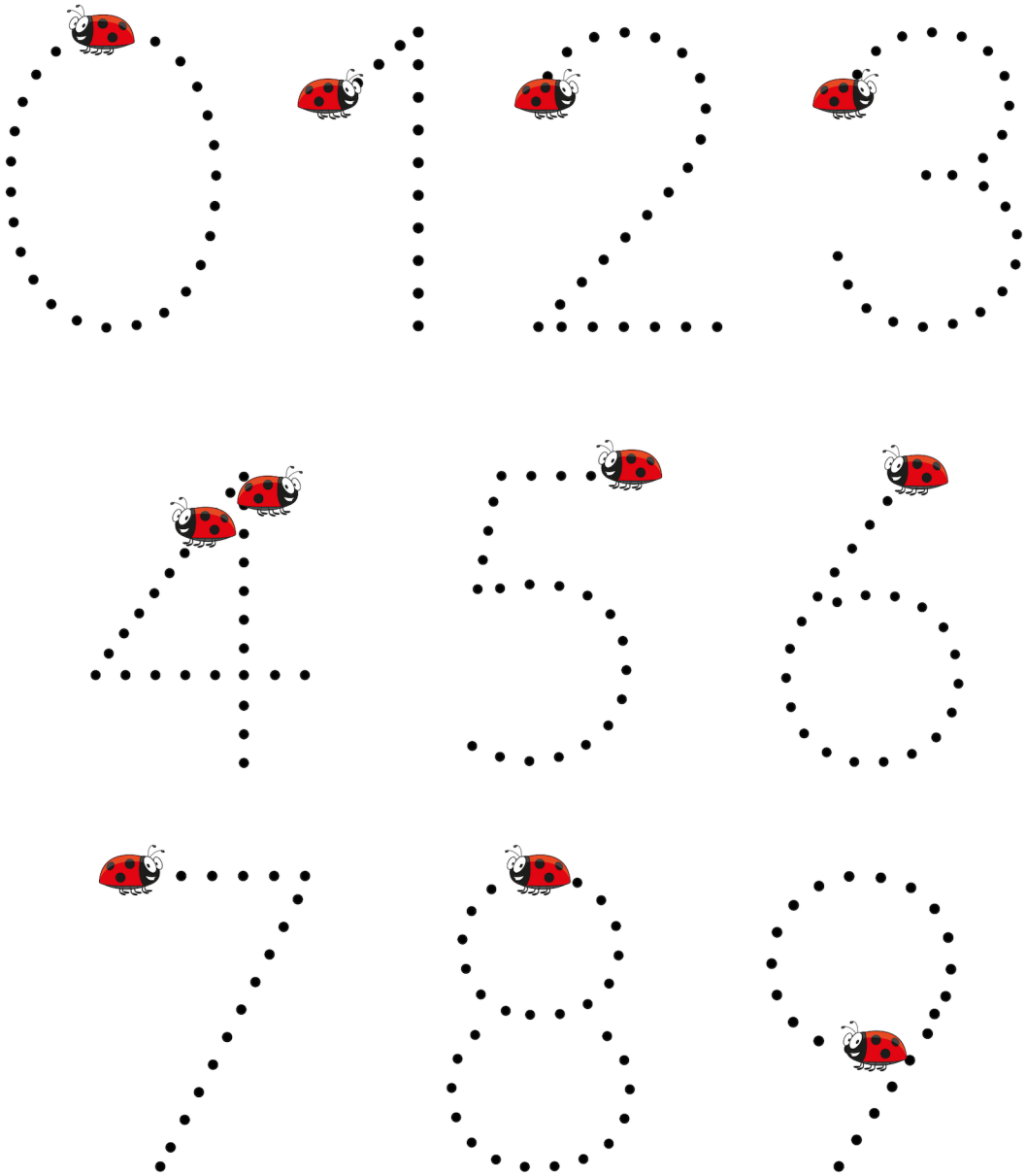

החיפושיות יוצאות לטיול! עברו על הקווקווים בעקבותיהן

ללמוד בדרכך
נטלי יחיעם

דף צביעה

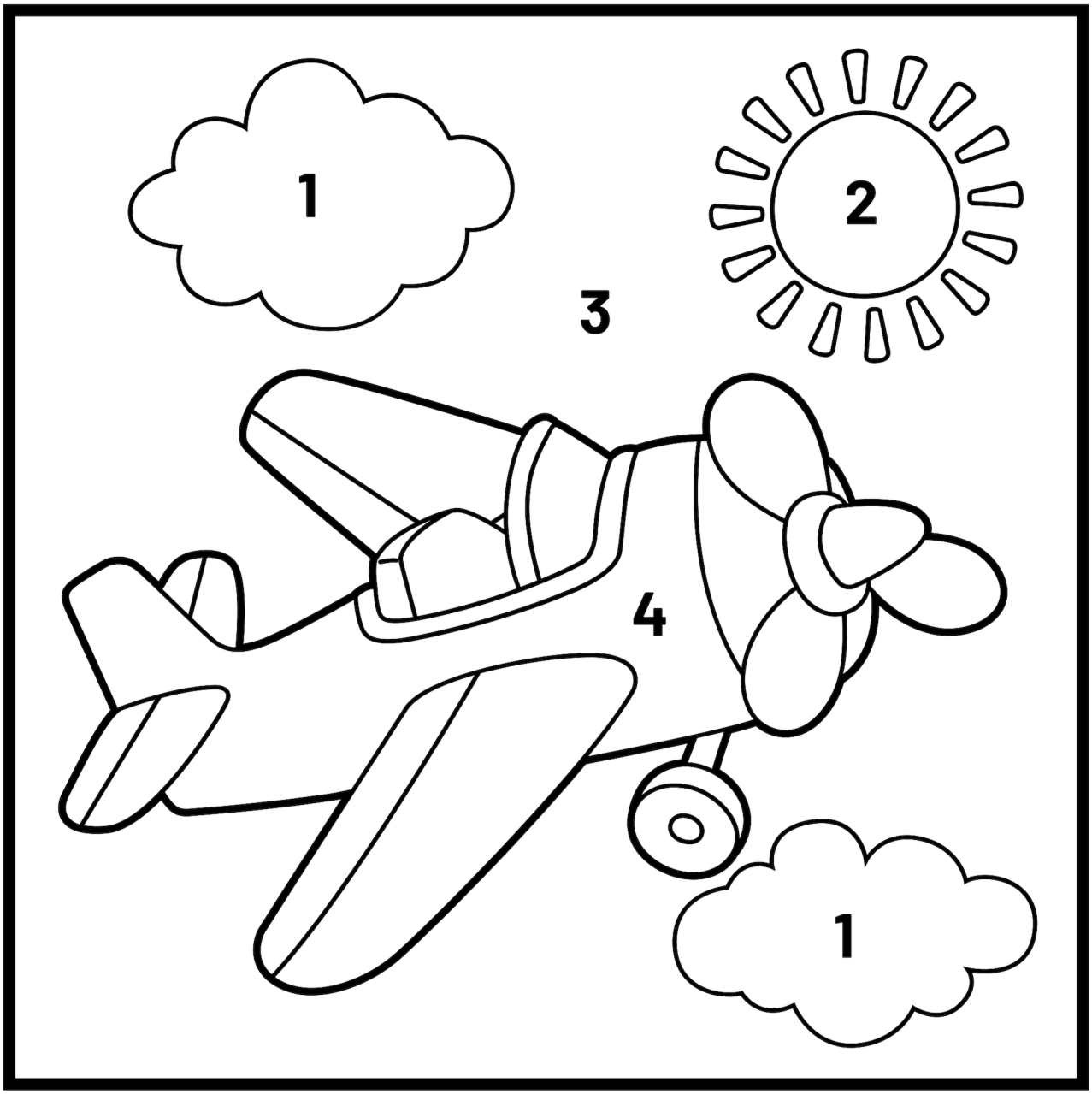

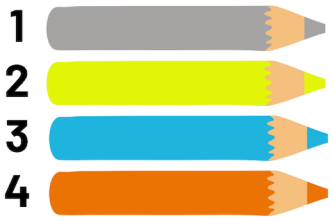

צבעו כל ספרה בצבע המתאים לה

ללמוד בדרכך
נטלי יחיעם

מנית פריטים

צבעו את הכמות הרשומה מצד שמאל

3

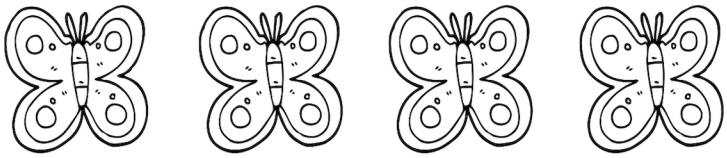

2

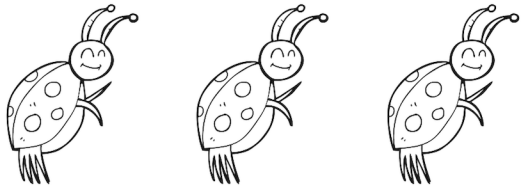

4

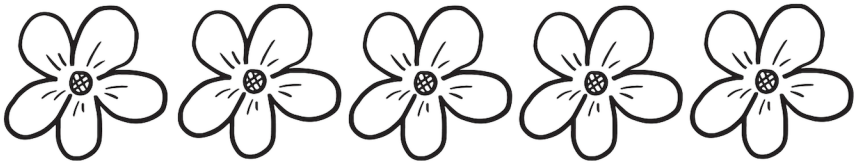

1

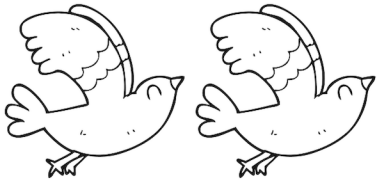

5

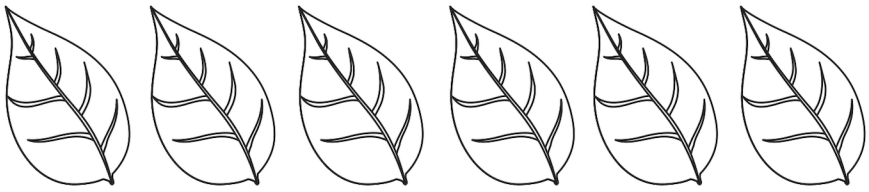

ללמוד בדרכך
נטלי יחיעם

אתרו וכתבו כמה מכל פריט

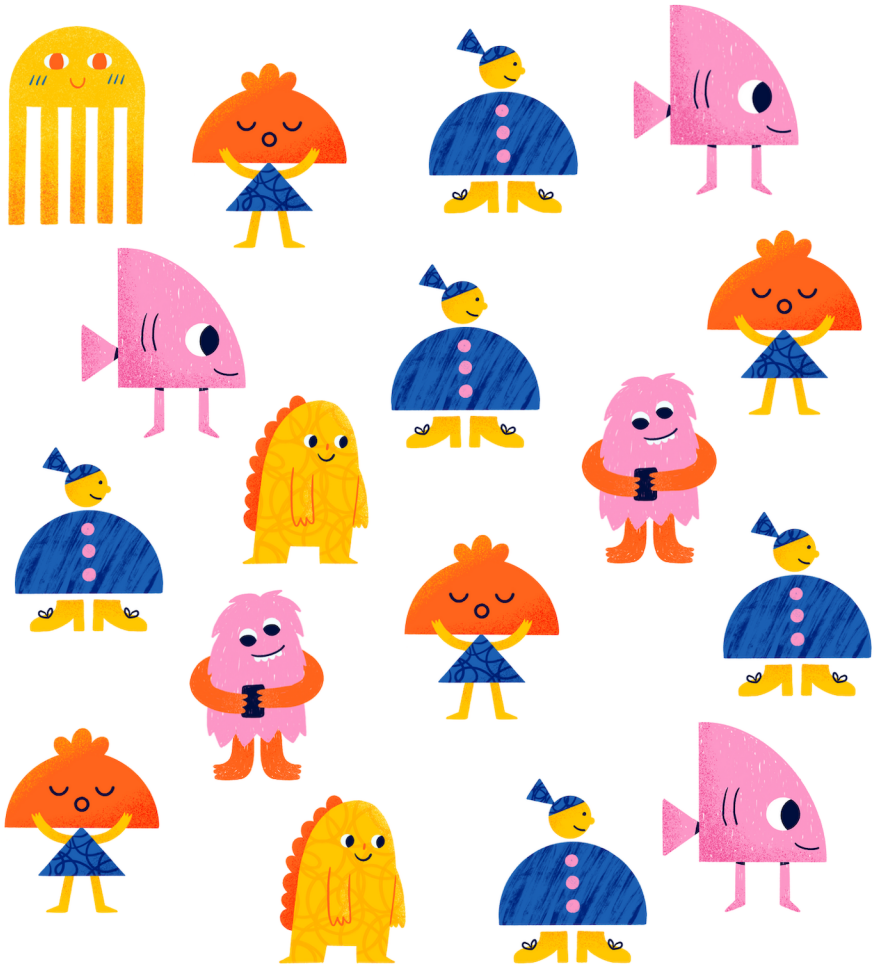

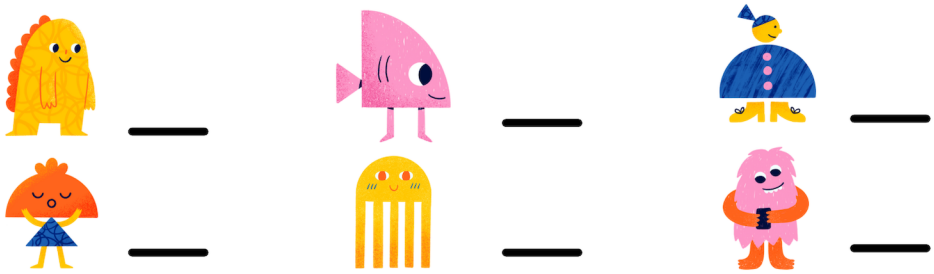

ללמוד בדרכך
נטלי יחיעם

ציירו לכל עץ את מספר התפוחים הכתוב

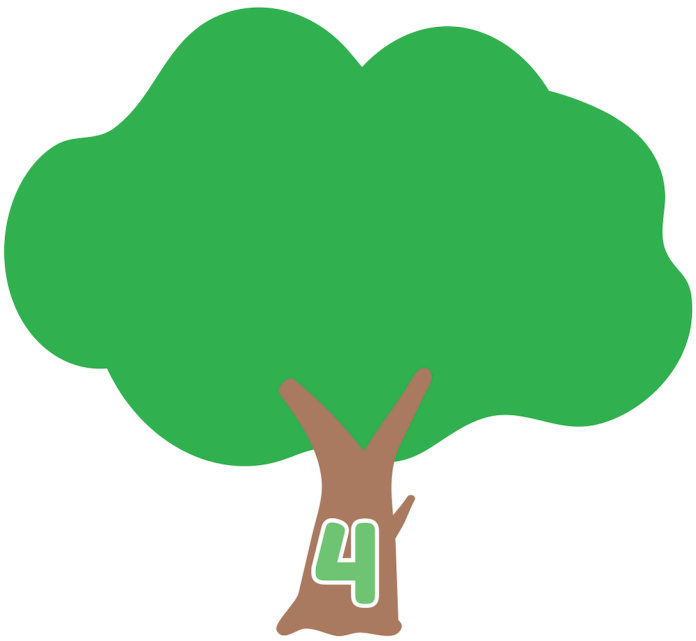

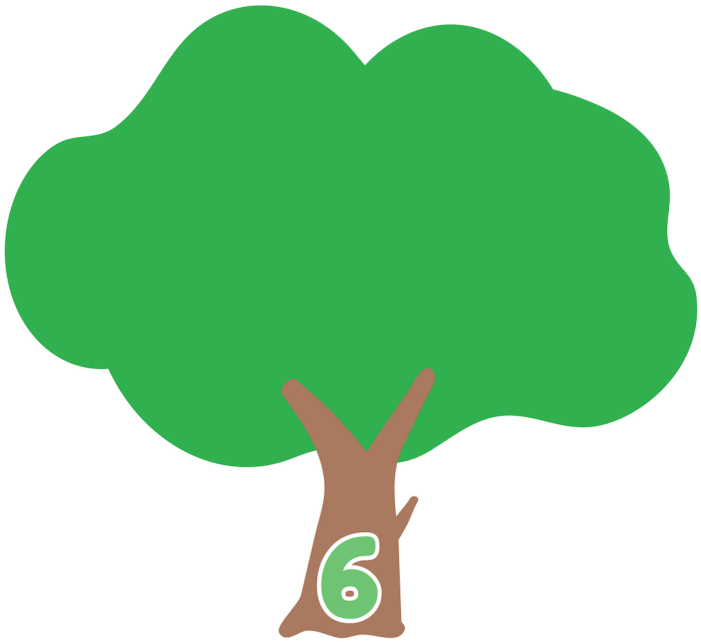

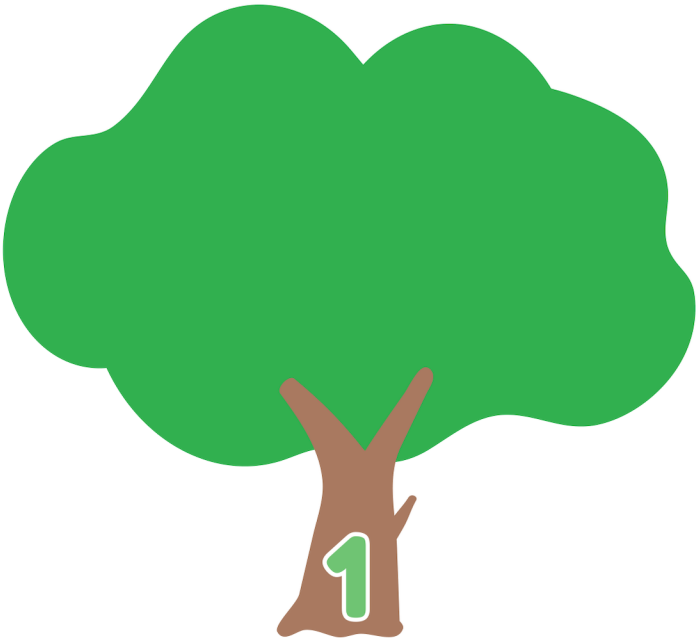

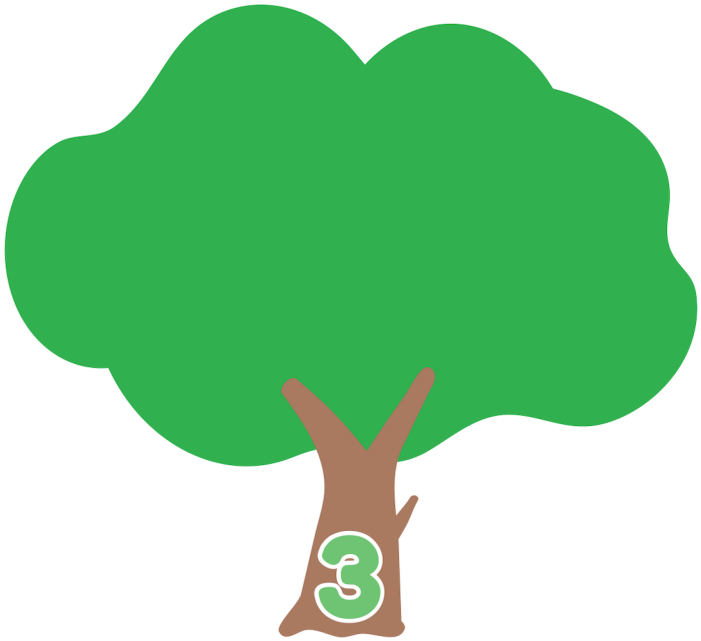

ללמוד בדרכך
נטלי יחיעם

ציירו לכל עץ את מספר התפוחים הכתוב

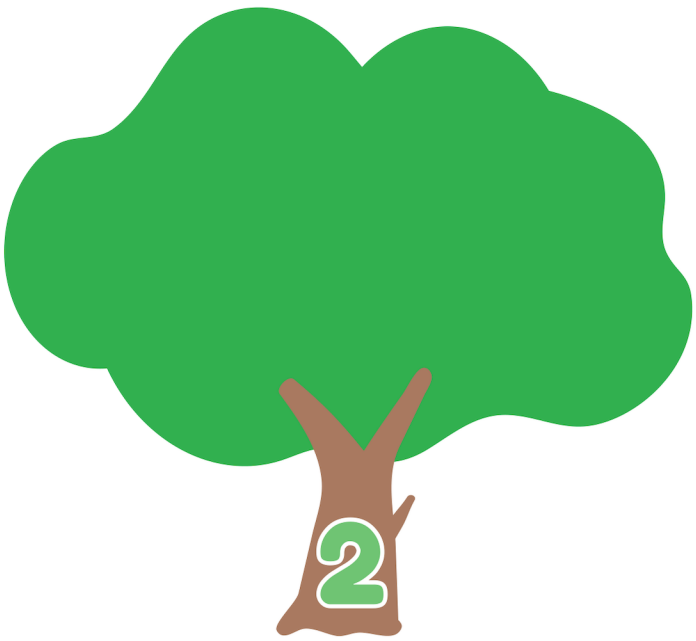

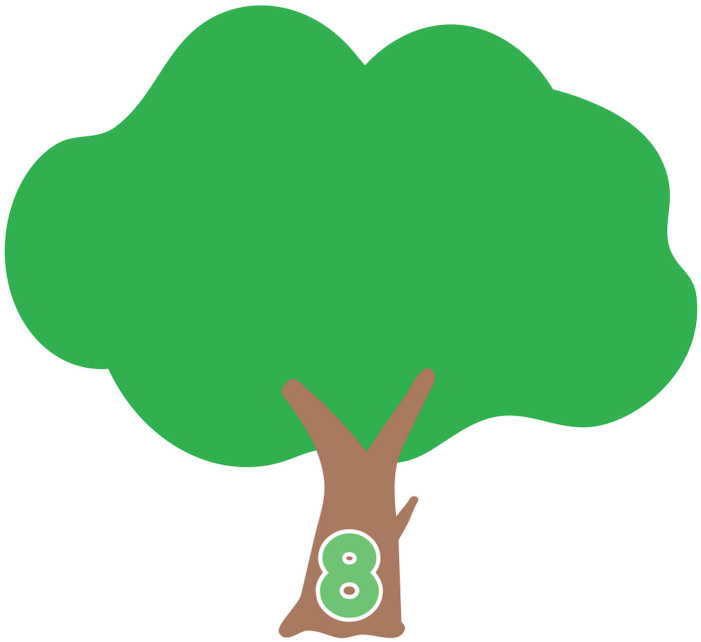

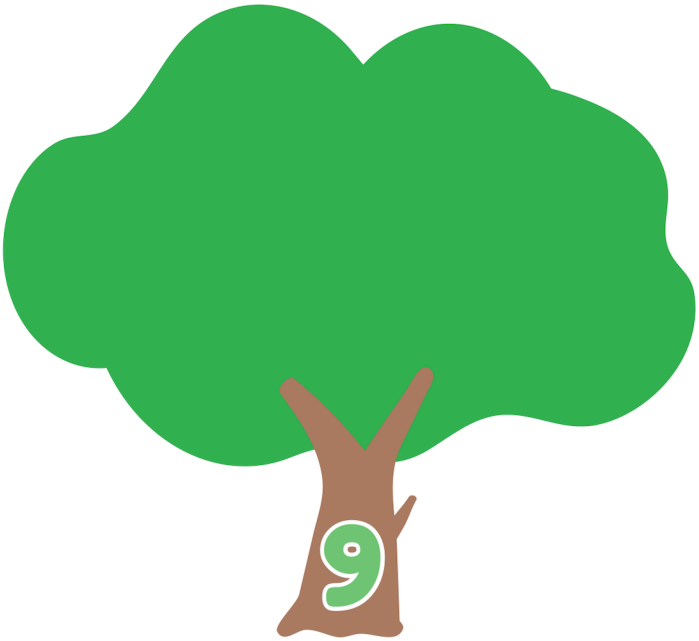

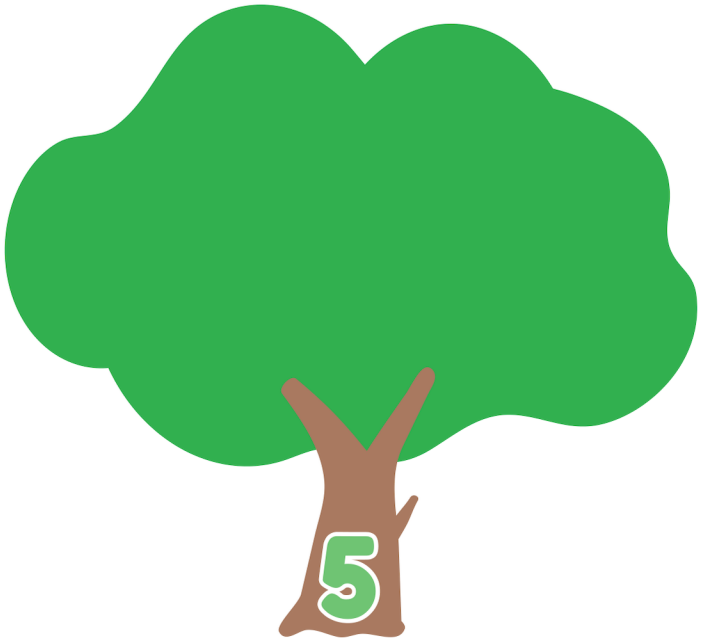

ללמוד בדרכך
נטלי יחיעם

סמנו >=<

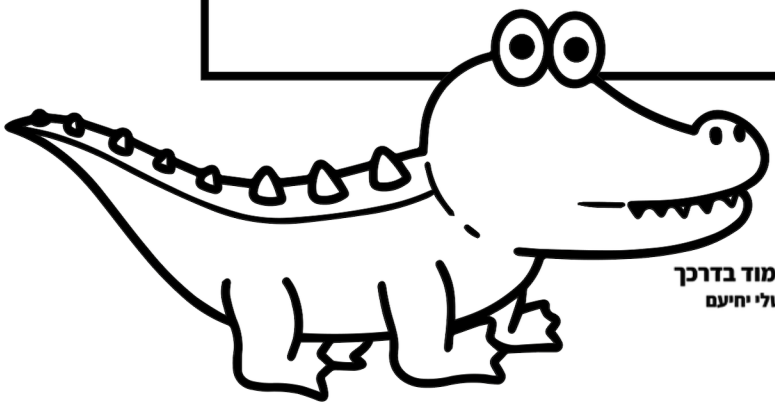

השלימו את סימן השוויון המתאים:

5	☐	7	9	☐	3
3	☐	4	4	☐	8
8	☐	2	5	☐	3
1	☐	0	2	☐	5
6	☐	9	3	☐	7
			10	☐	6

ללמוד בדרכך
נטלי יחיעם

מונים וכותבים

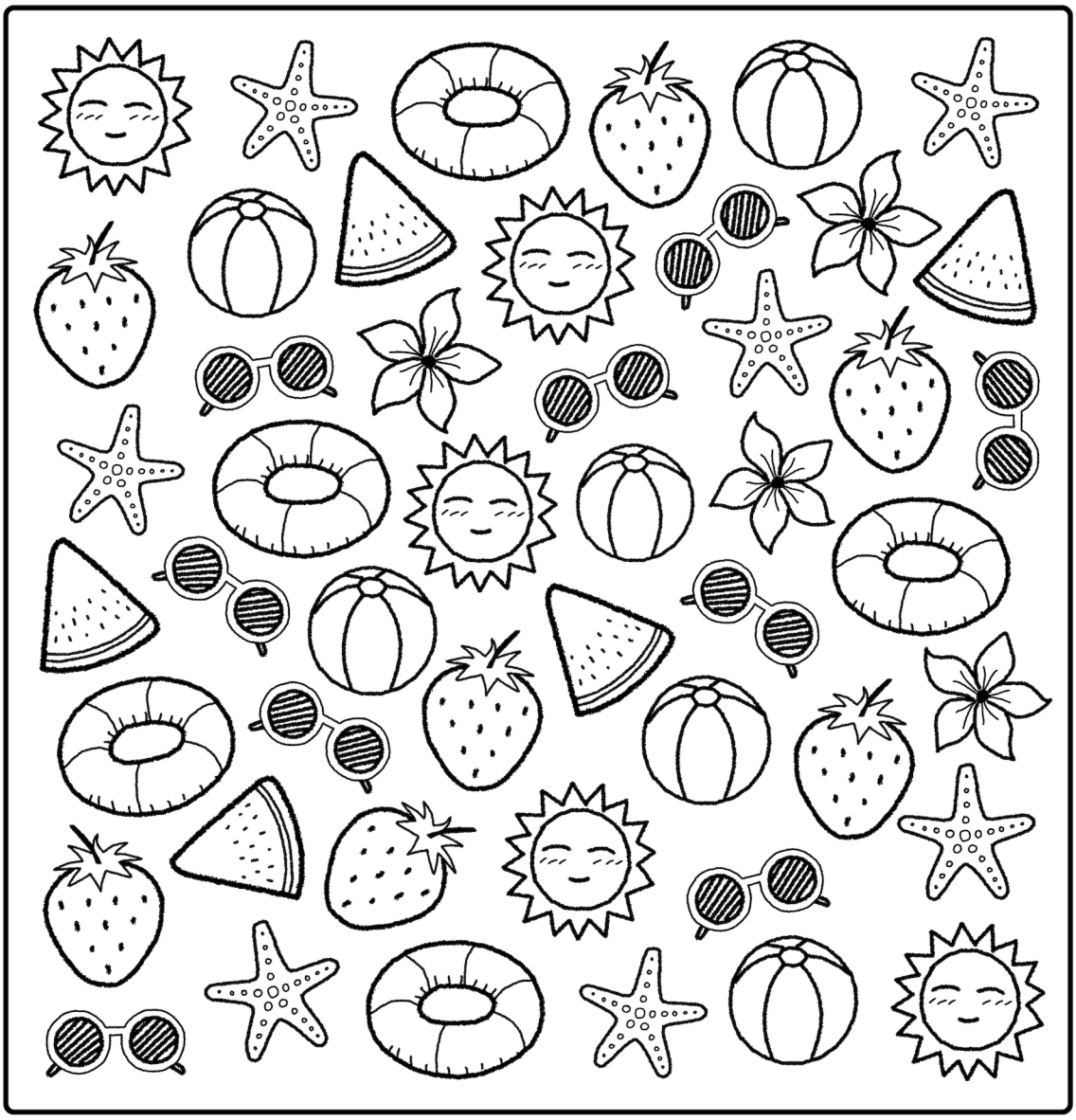

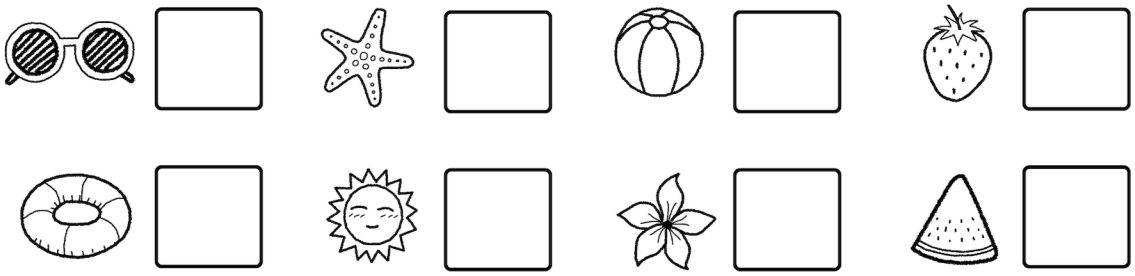

צבעו, מנו כמה יש מכל איור וכתבו למטה:

ללמוד בדרכך
נטלי יחיעם

צובעים שטחים

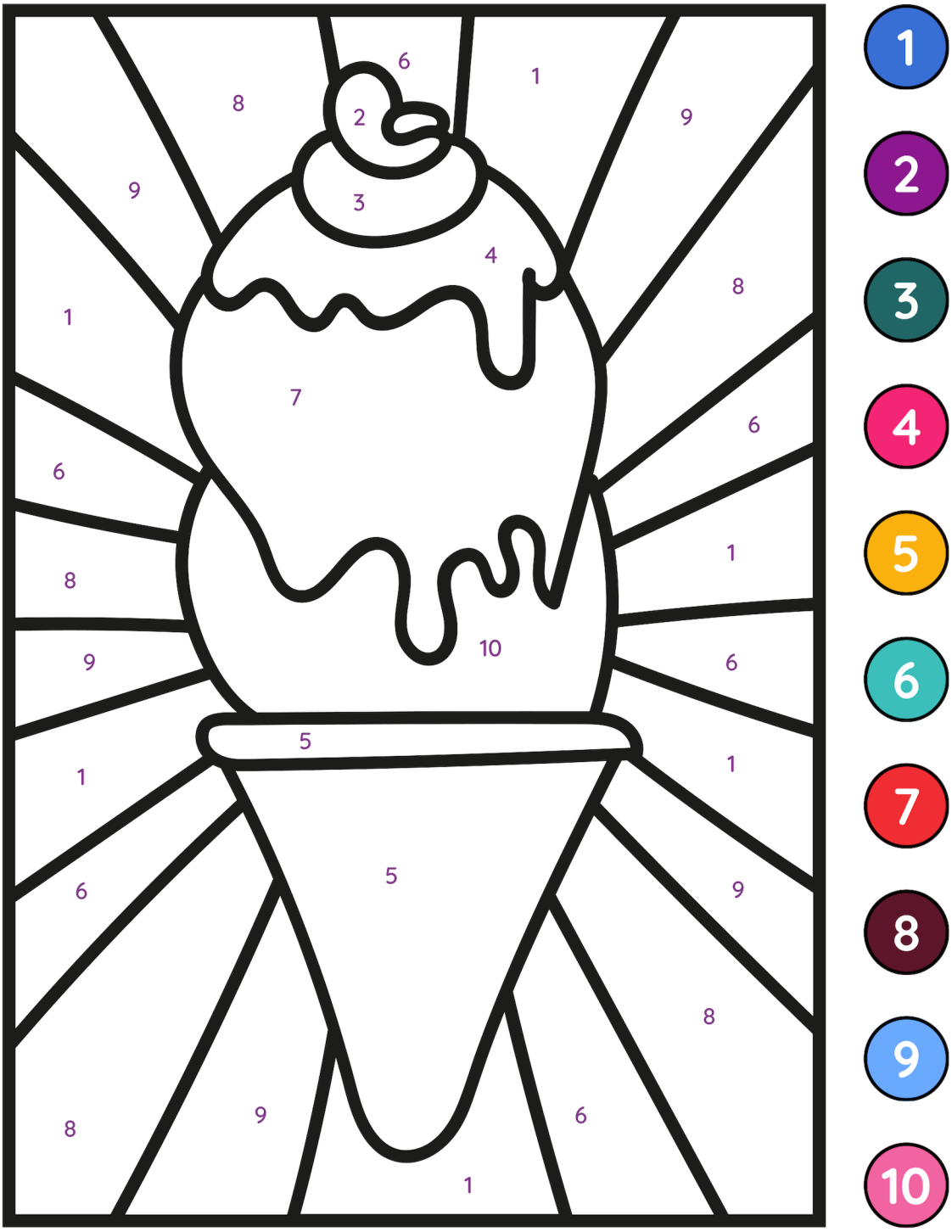

צבעו את האיור לפי המספרים

1 2 3 4 5 6 7 8 9 10

ללמוד בדרכך
נטלי יחיעם